Домашнее задание

Задание №1

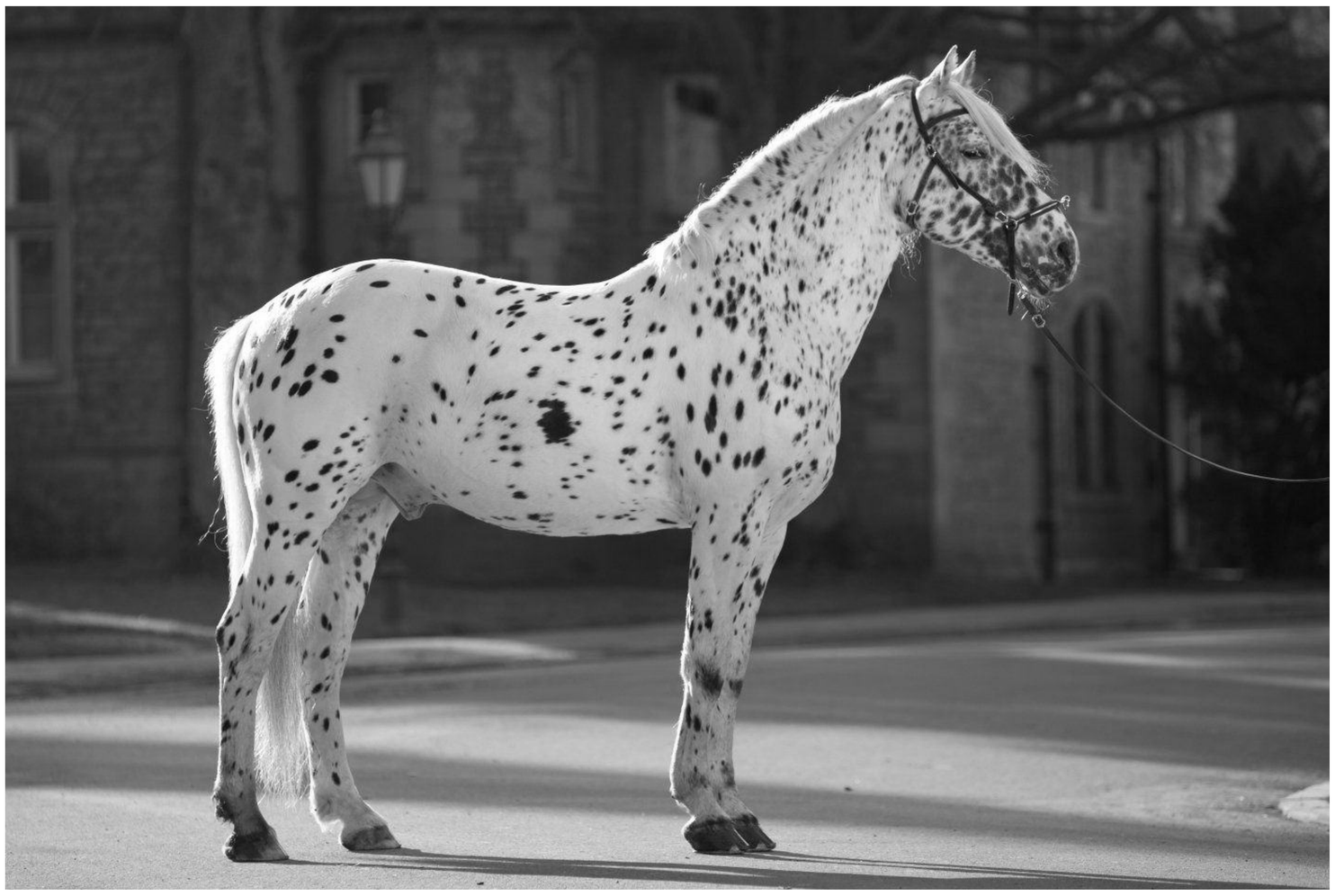

Рассмотрите фотографию лошади. Выберите характеристики, соответствующие её внешнему строению, по следующему плану: масть, постановка головы, форма головы, постановка задних конечностей.

А. Масть (без учета белых отметин на голове и ногах)

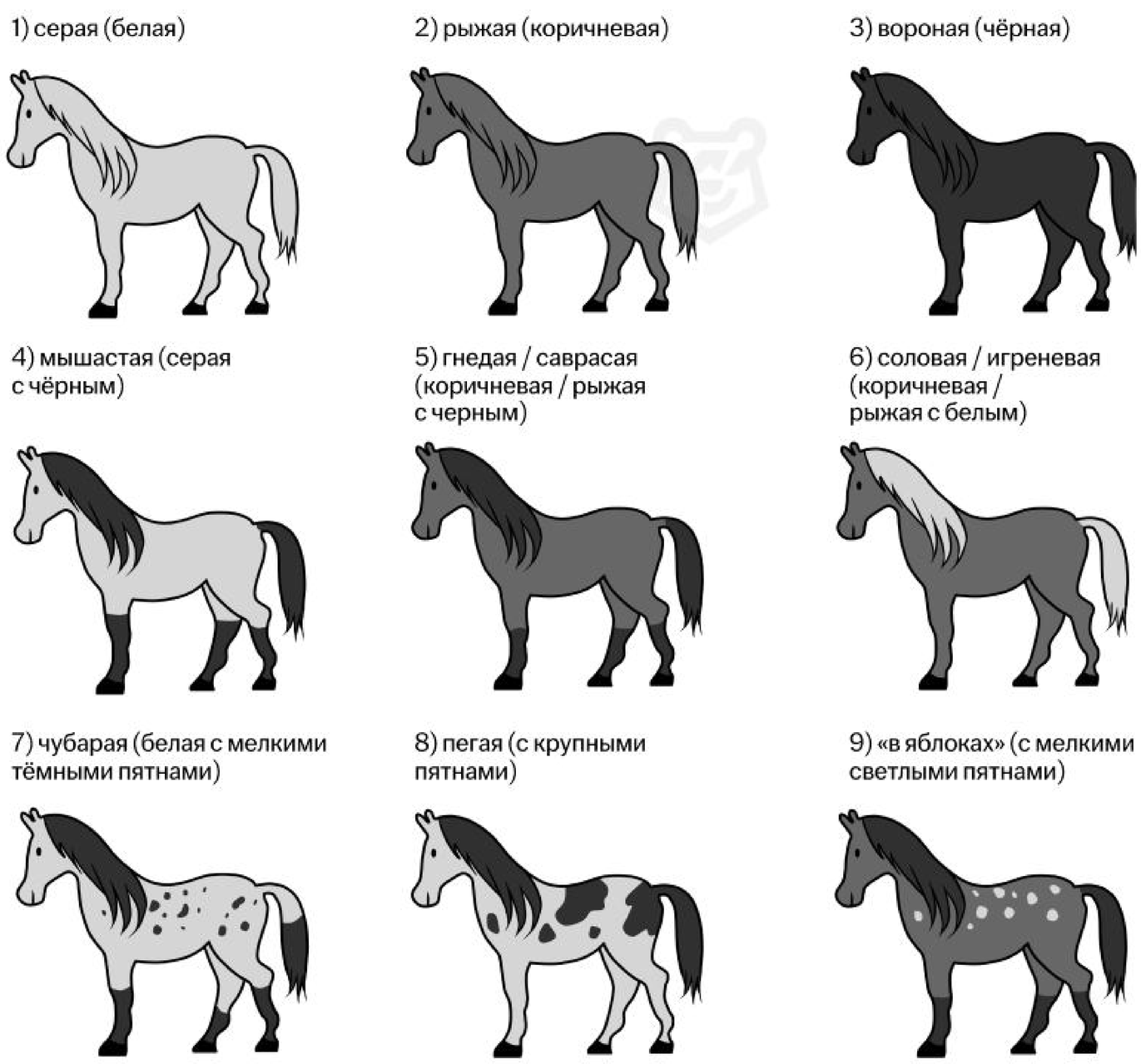

Б. Постановка головы

1) длинная прямая шея (АВ < ВС)

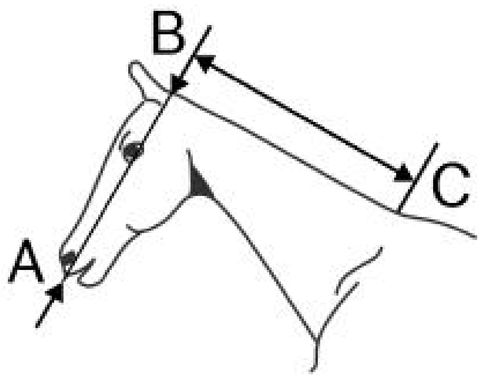

2) длинная «лебединая» шея

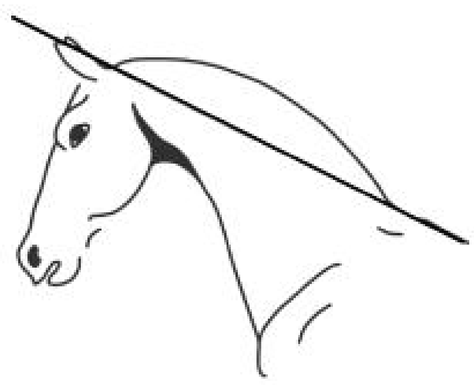

3) длинная «оленья» шея

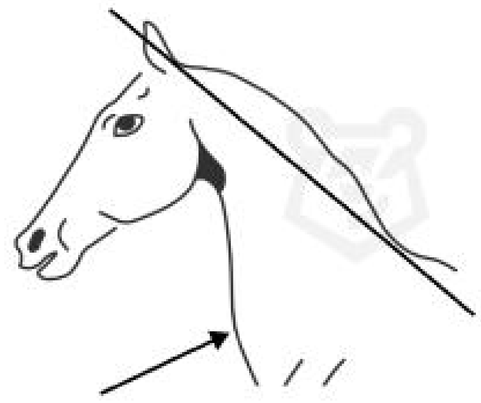

4) короткая шея (АВ ≥ ВС)

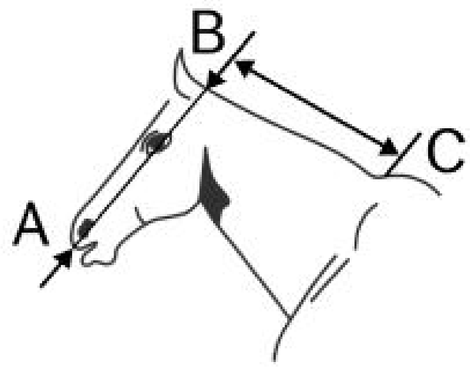

В. Форма головы (по профилю)

1) прямая длинная (АВ ≥ ВС)

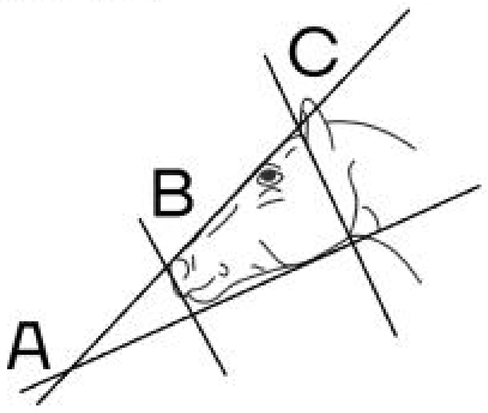

2) прямая клиновидная (АВ < ВС)

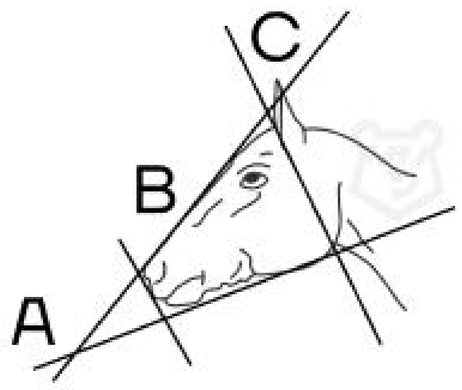

3) горбатая

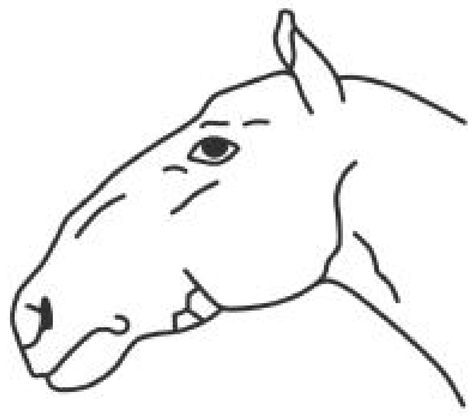

4) «щучья»

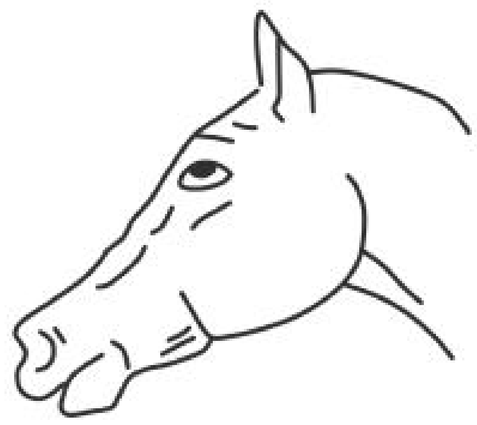

Г. Постановка задних конечностей (относительно линии, соединяющей крайнюю точку задней поверхности седалищного и пяточного бугров).

Если линия проходит или почти проходит через крайнюю точку задней поверхности путового сустава.

1) прямая вертикальная

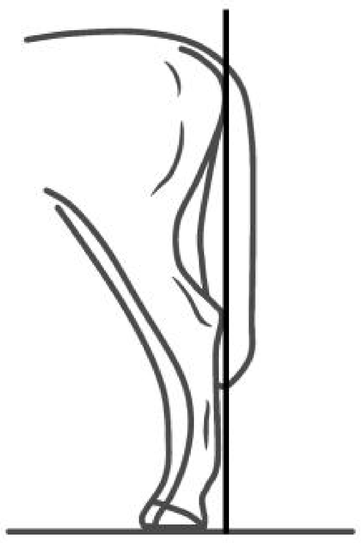

2) прямая подставленная

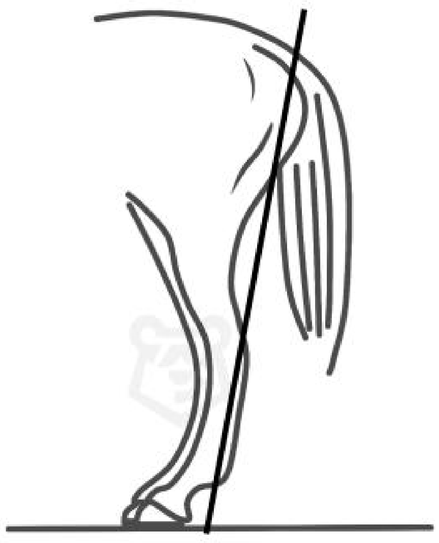

3) прямая отставленная

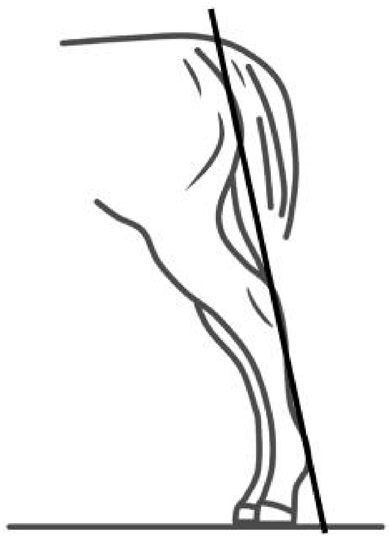

Если линия не проходит через крайнюю точку задней поверхности путового сустава.

4) саблистая

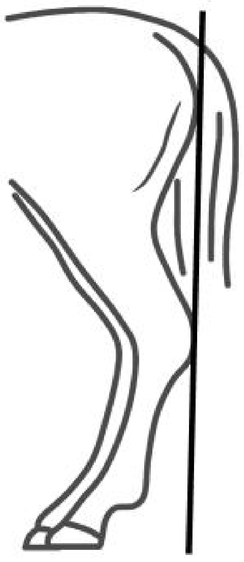

5) «мягкие путы»

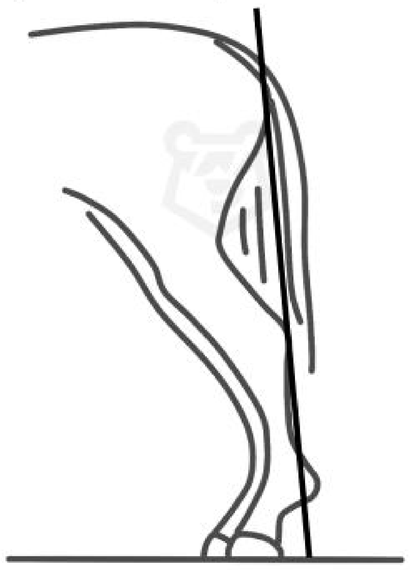

Д. Исходя из фрагмента описания породы, определите, соответствует ли данная особь стандартам породы Аппалуза.

Аппалуза – порода лошадей, выделяющаяся своей необычной чубарой мастью. Легко узнаваемые и выделяющиеся пятнистым окрасом. Лошади небольшого роста с прямой клиновидной головой, отменно вылепленной шеей, аккуратными короткими ушами, сильной короткой спиной, мощным крупом и сильными ногами с очень твердыми копытами.

1) **соответствует**
2) **не соответствует**

Ответ:

Задание №2

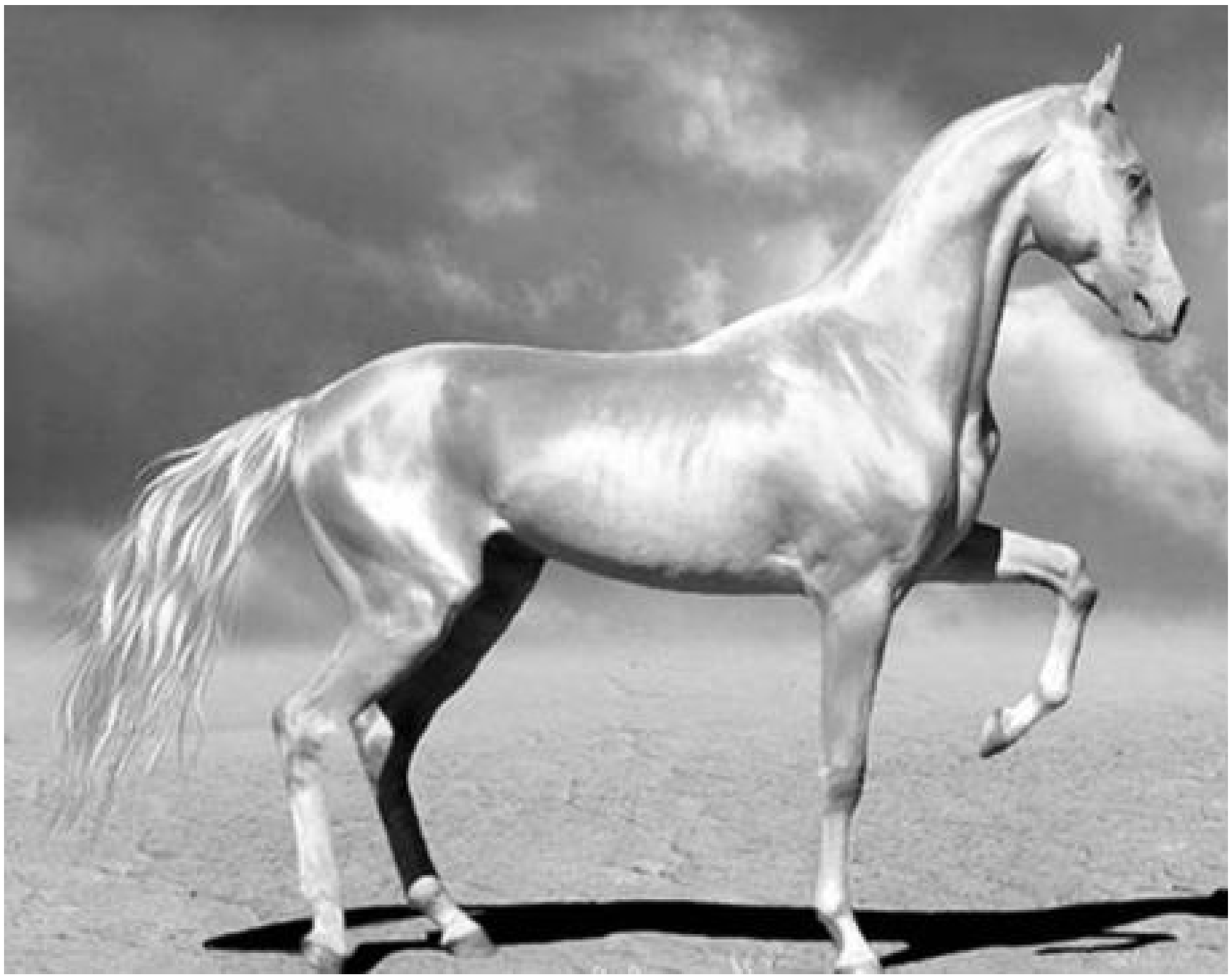

Рассмотрите фотографию серой лошади. Выберите характеристики, соответствующие её внешнему строению, по следующему плану: масть, постановка головы, форма головы, постановка задних конечностей.

А. Масть (без учета белых отметин на голове и ногах)

1) серая (белая)

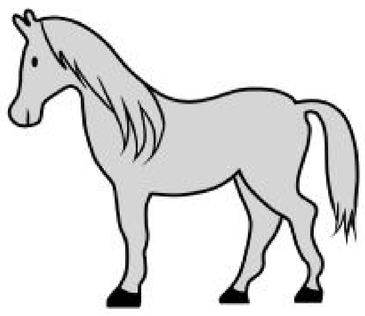

2) рыжая (коричневая)

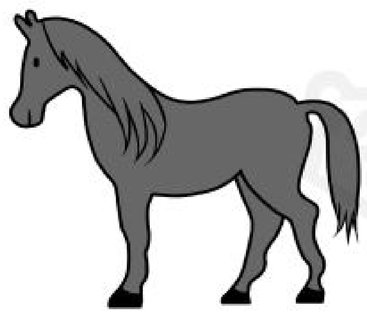

3) вороная (чёрная)

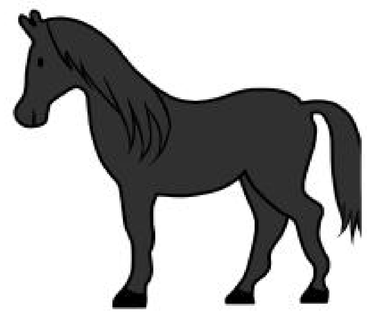

4) мышастая (серая с чёрным)

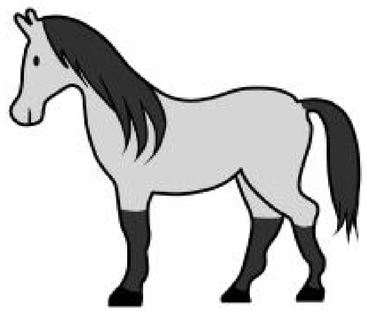

5) гнедая / саврасая (коричневая / рыжая с черным)

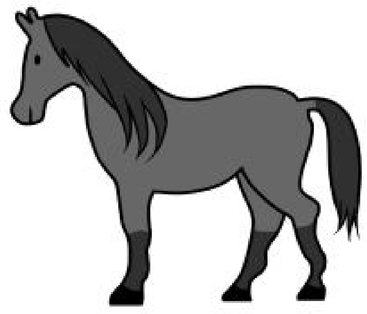

6) соловая / игреневая (коричневая / рыжая с белым)

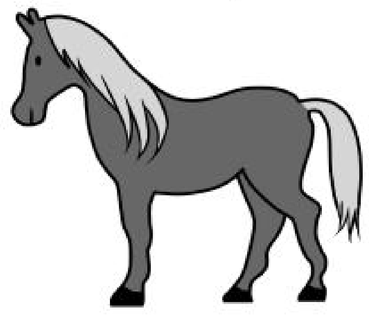

7) чубарая (белая с мелкими тёмными пятнами)

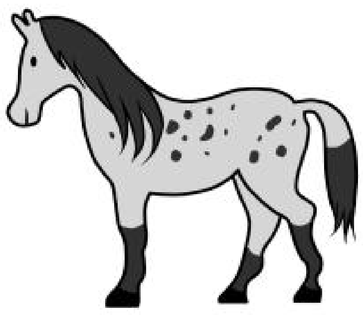

8) пегая (с крупными пятнами)

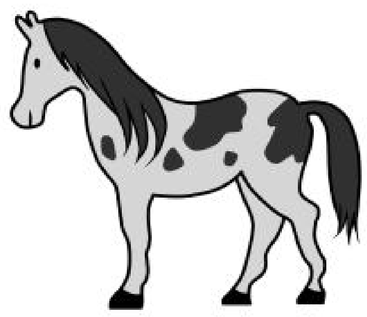

9) «в яблоках» (с мелкими светлыми пятнами)

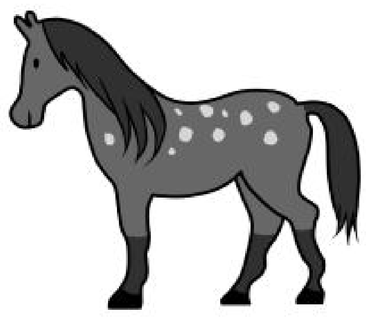

Б. Постановка головы

1) длинная прямая шея (AB < BC)

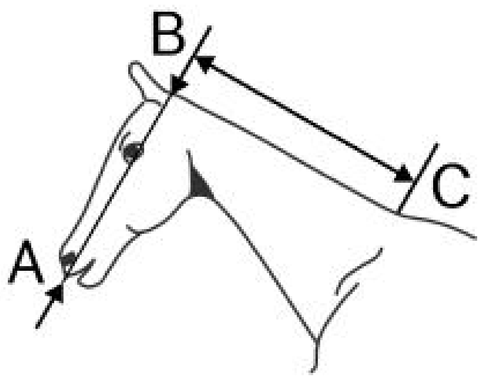

2) длинная «лебединая» шея

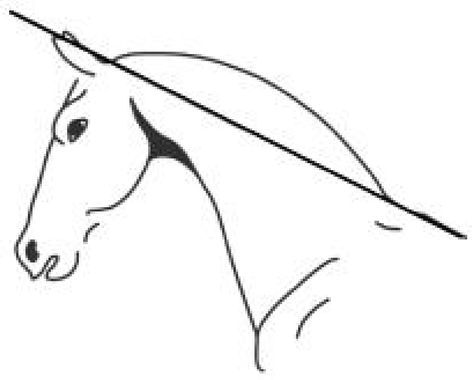

3) длинная «оленья» шея

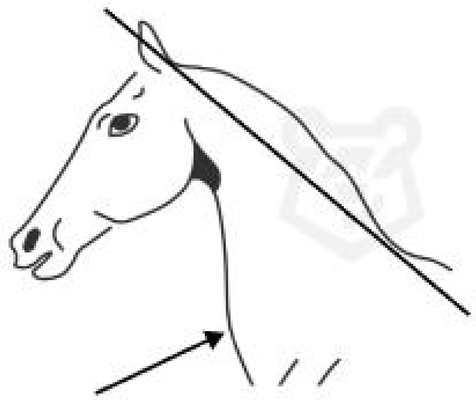

4) короткая шея (AB ≥ BC)

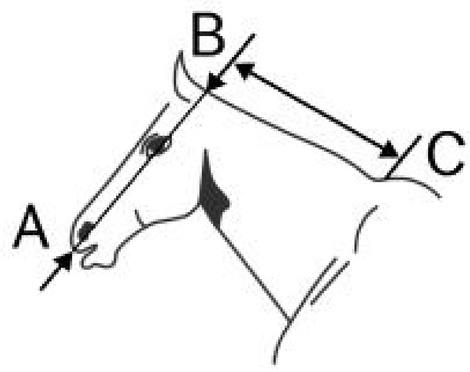

В. Форма головы (по профилю)

1) прямая длинная (AB ≥ BC)

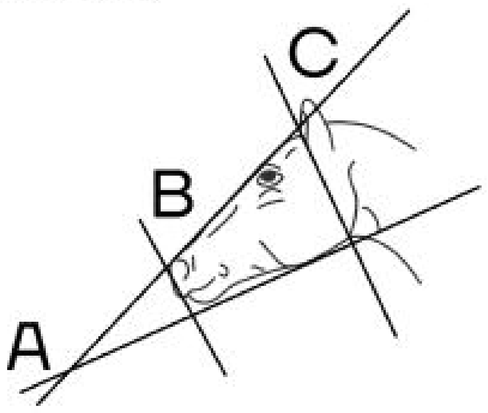

2) прямая клиновидная (AB < BC)

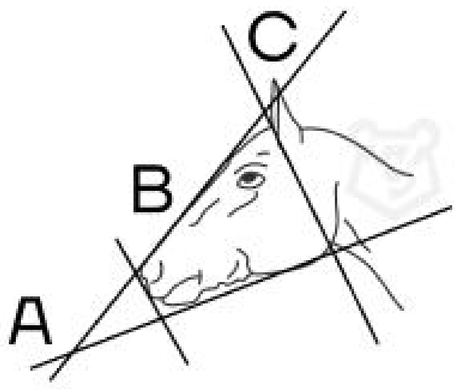

3) горбатая

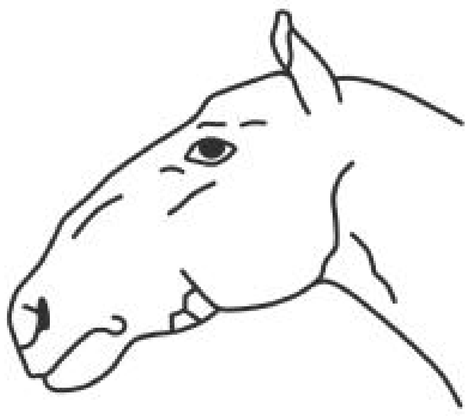

4) «щучья»

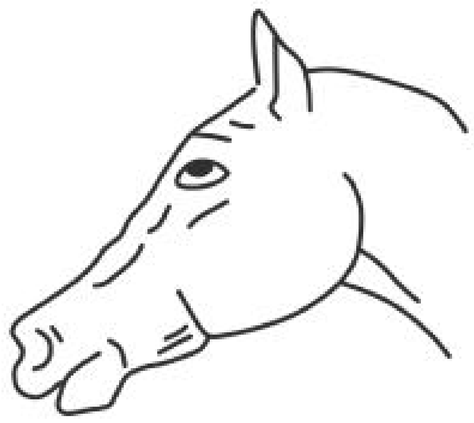

Г. Постановка задних конечностей (относительно линии, соединяющей крайнюю точку задней поверхности седалищного и пяточного бугров).

Если линия проходит или почти проходит через крайнюю точку задней поверхности путового сустава.

1) прямая вертикальная

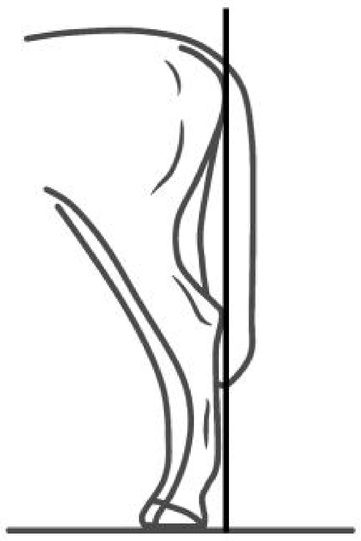

2) прямая подставленная

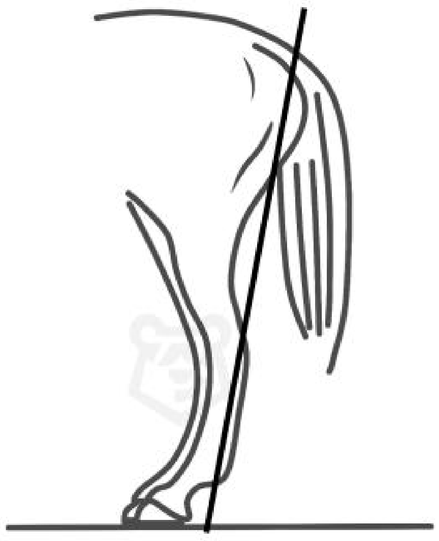

3) прямая отставленная

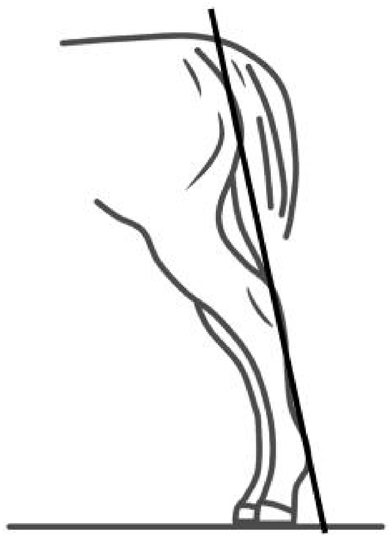

Если линия не проходит через крайнюю точку задней поверхности путового сустава.

4) саблистая

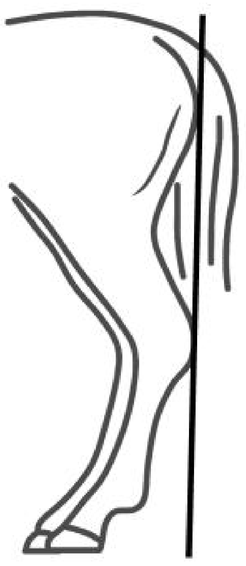

5) «мягкие путы»

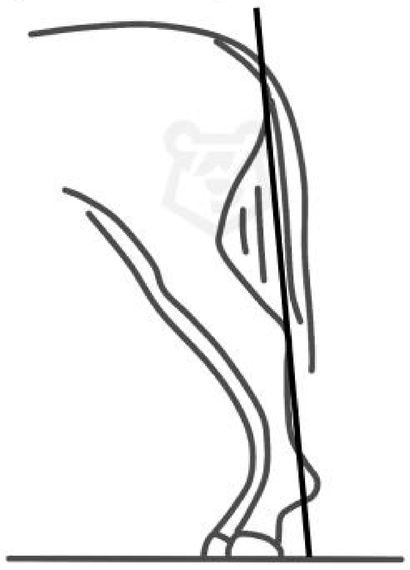

Д. Исходя из фрагмента описания породы, определите, соответствует ли данная особь стандартам породы Ахалтекинская.

Для породы характерна рыжая, вороная и гнедая масть, нередко – с красивым золотистым блеском. Также бывает серая, буланая, изабелловая, соловая, караковая. Имеют изящную голову с большими, выразительными глазами. Широкие ноздри, длинные уши идеальной формы. Прямая, длинная и тонкая шея, длинная спина. Лицевая часть головы утонченная и несколько удлиненная, лоб немного выпуклый, профиль головы – прямой, но иногда может быть горбоносым. Грудная клетка мелкая, узкие ляжки. Прямые сильные передние ноги, мускулистые бедра, длинные задние ноги, которым присуща «саблистость». Твердые небольшие копыта. Хвост и грива не очень густые.

1) **соответствует**
2) **не соответствует**

Ответ:

Задание №3

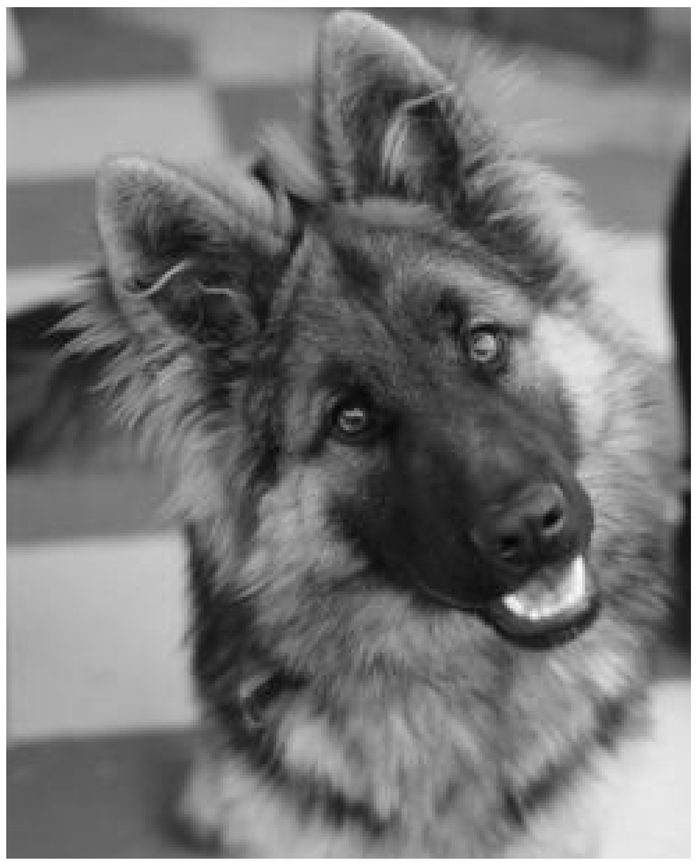

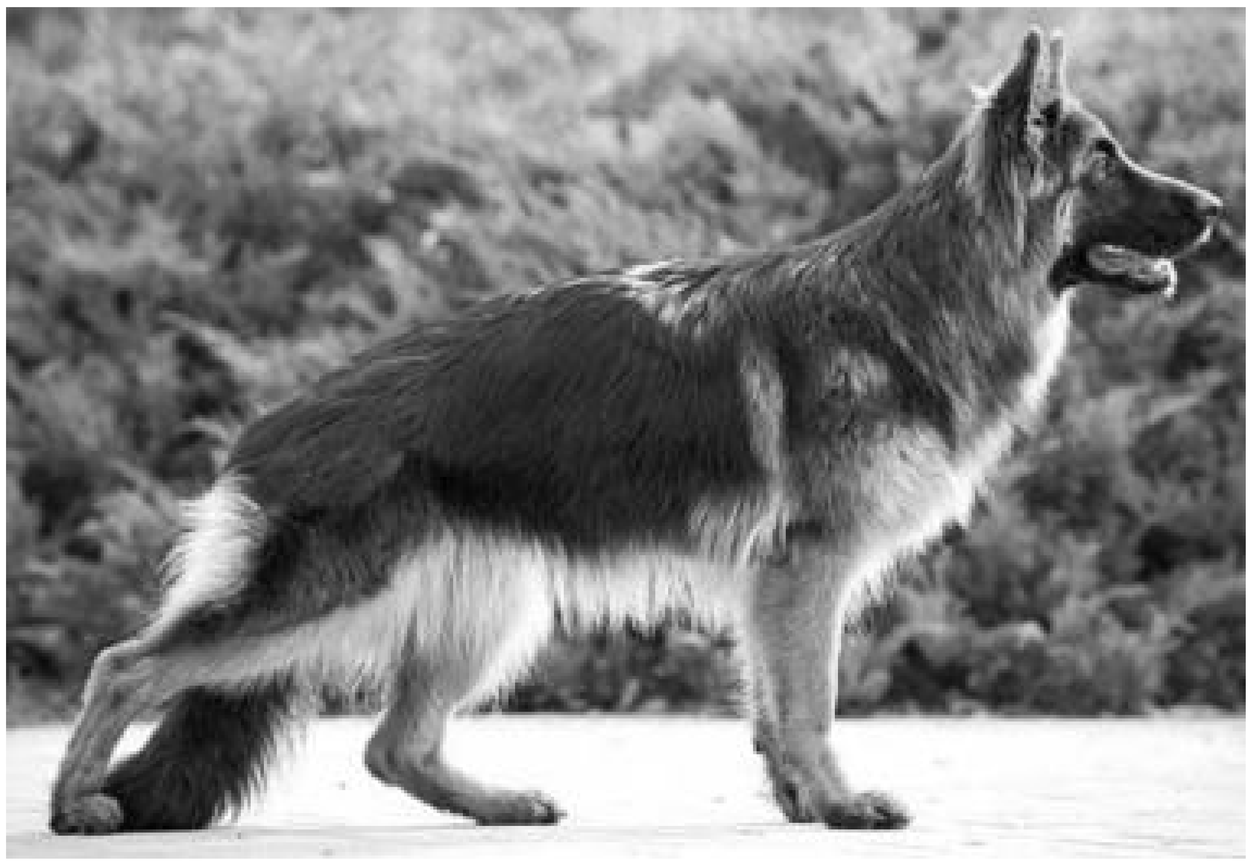

Рассмотрите фотографию собаки с черной спиной и белым брюхом с внутренней частью лап. Выберите характеристики, соответствующие её внешнему строению, по следующему плану: окрас собаки, форма головы, форма ушей, форма хвоста.

А. Окрас

1) однотонный

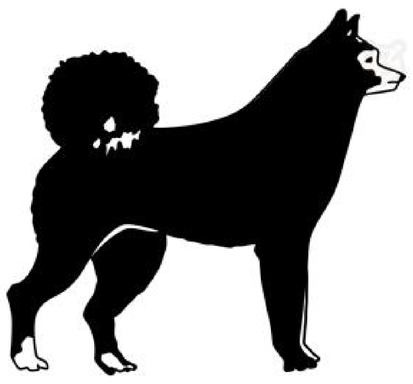

2) пятнистый

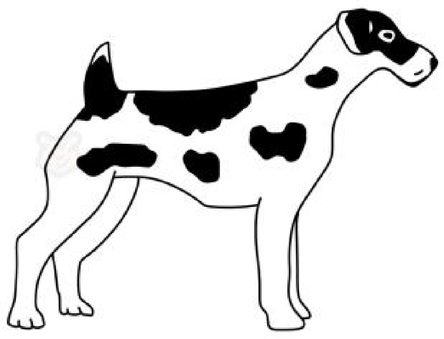

3) чепрачный

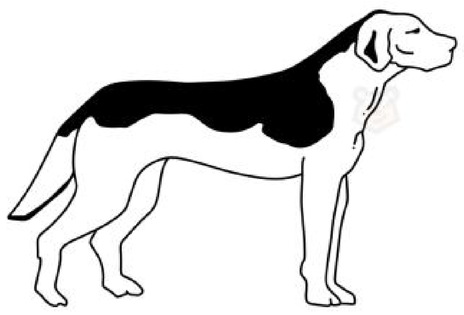

4) подпалый

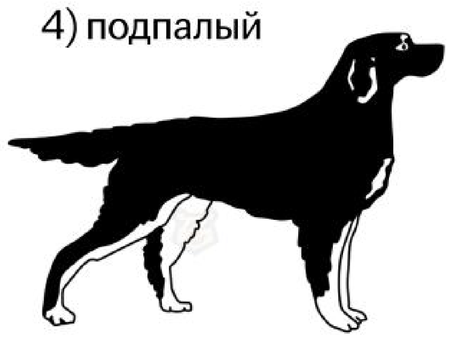

Б. Форма головы

1) клинообразная

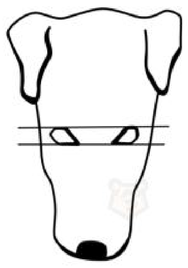

2) скуластая

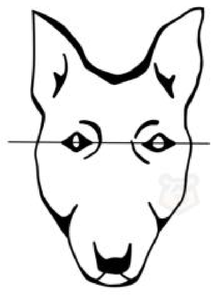

3) грубая с выпуклым лбом, резким переходом ото лба к морде, вздёрнутой и короткой мордой

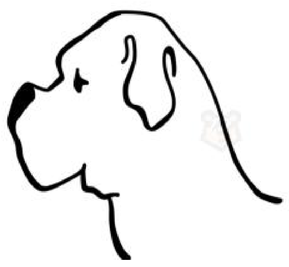

4) лёгкая, сухая с плоским лбом, слабо выраженным переходом ото лба к морде

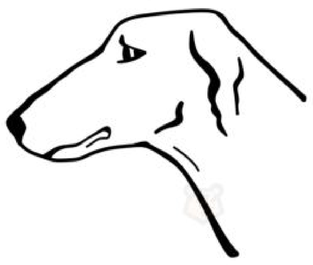

В. Форма ушей

1) стоячие

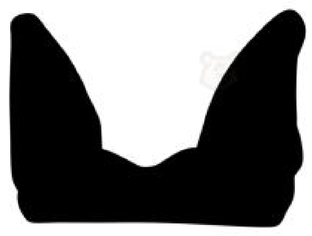

2) полустоячие

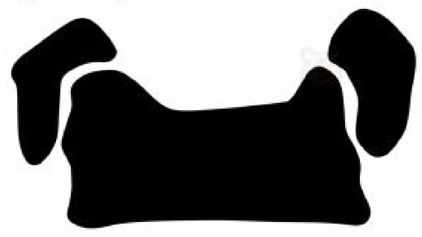

3) развешенные

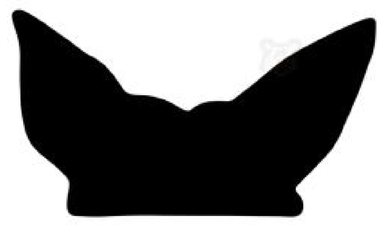

4) висящие

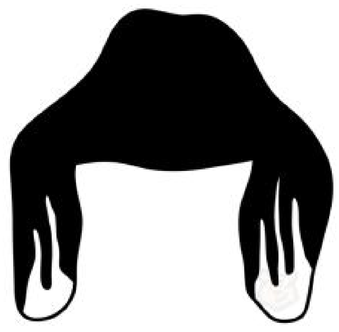

5)

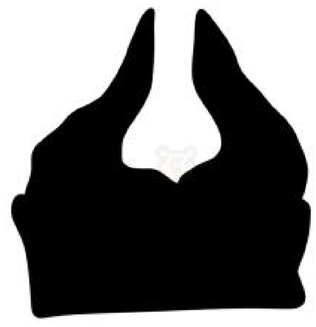

сближенные

6)

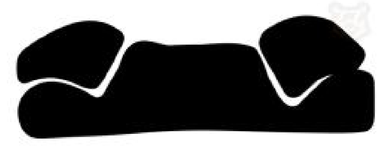

сильно укороченные

Г. Форма хвоста

1)

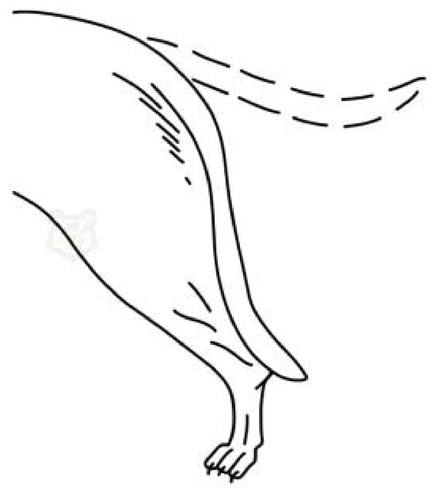

саблевидная

2)

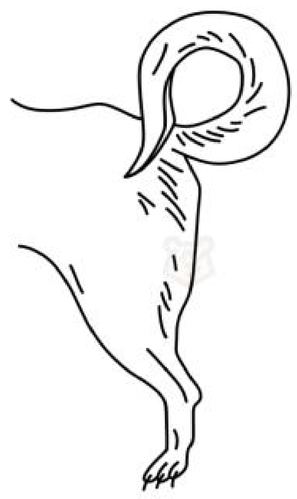

кольцом

3)

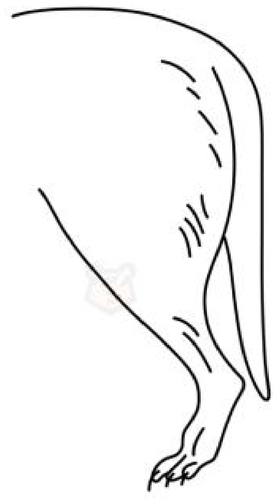

поленом

4)

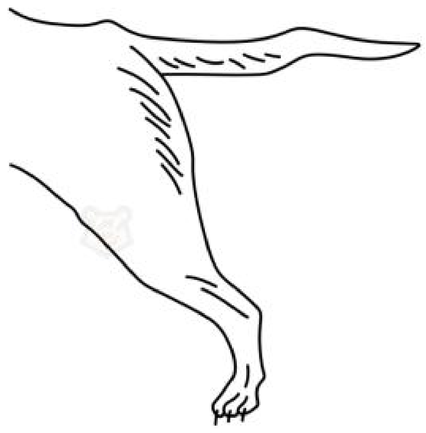

прутом

5)

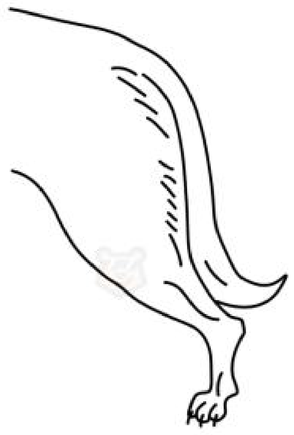

крючком

6)

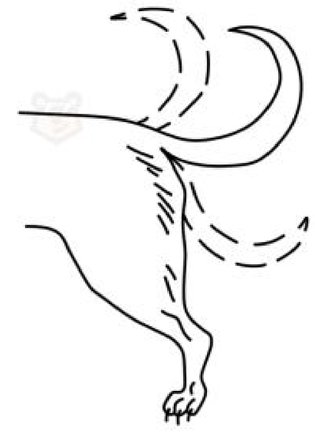

серпом

Д. Исходя из фрагмента описания породы, определите, соответствует ли данная особь стандартам породы Немецкая овчарка.

Немецкие овчарки — собаки крепкого спортивного телосложения. Голова клинообразная, высокие стоячие уши, темные глаза, черная мочка носа, мускулистые конечности с выраженными углами, немного скошенный круп (задняя часть туловища) и мощная грудная клетка. Хвост у немецких овчарок сравнительно длинный, слегка загнутый, в обычном положении опущен вниз.

1) соответствует
2) не соответствует

Ответ:

Задание №4

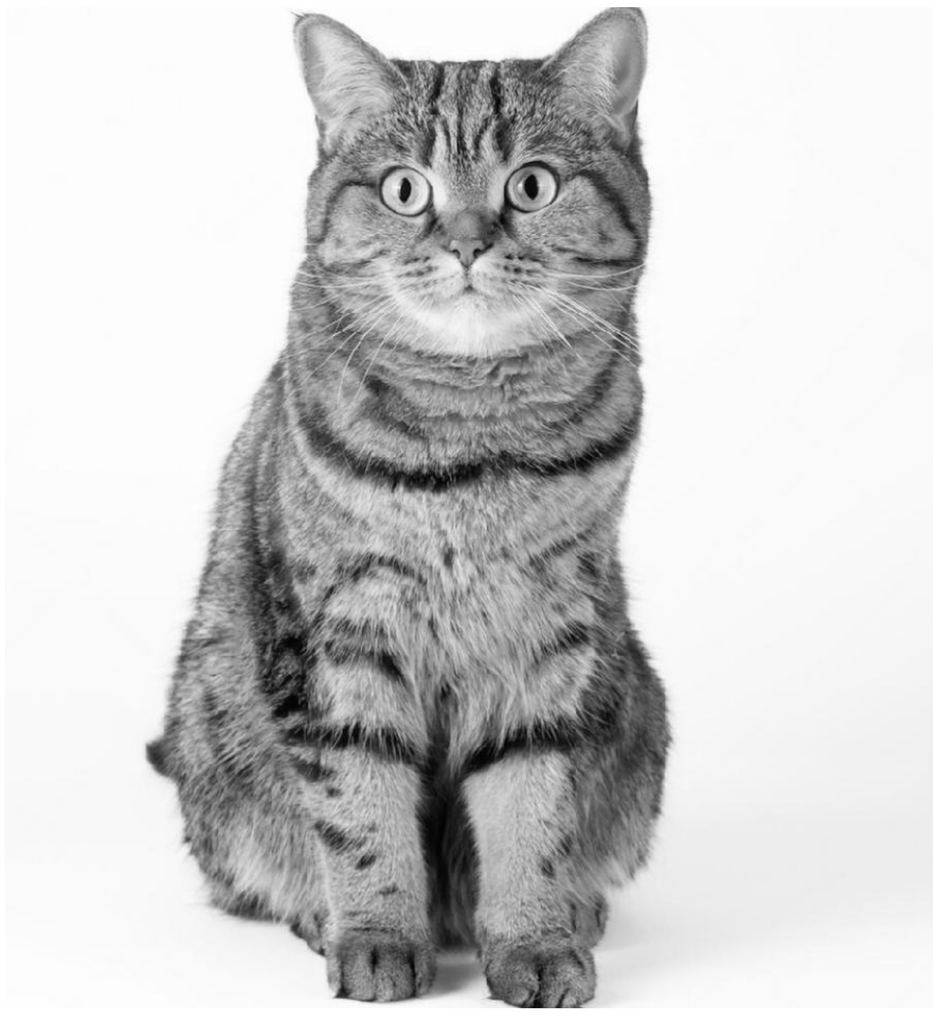

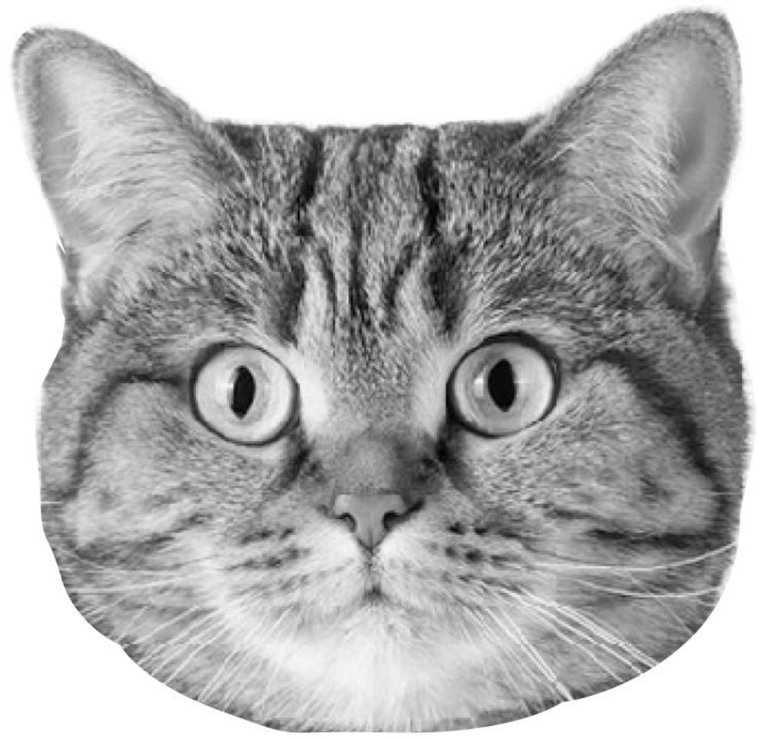

Рассмотрите фотографию полосатой кошки. Выберите характеристики, соответствующие внешнему строению кошки, по следующему плану: окрас шерсти, форма ушей, форма головы, форма глаз. Запишите получившуюся последовательность цифр без пробелов и запятых.

А. Окрас шерсти

1. однотонный

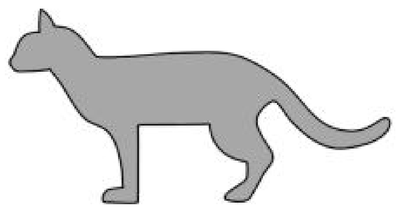

2. биколор (с белыми пятнами)

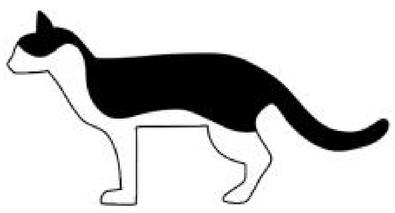

3. черепаховый (трёхцветный)

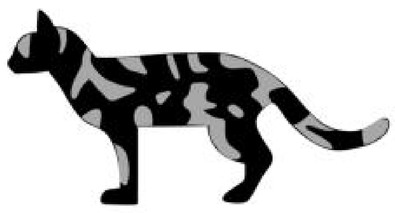

4. табби (черные полосы или пятна дикого типа)

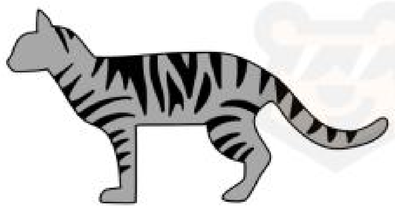

5. пойнт

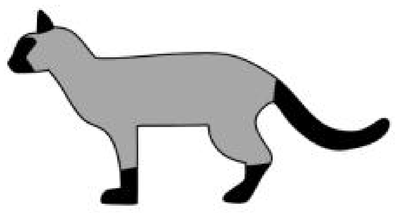

6. шерсть отсутствует

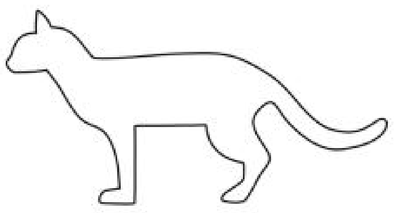

Б. Форма ушей

1. стоячие прямые (треугольные)

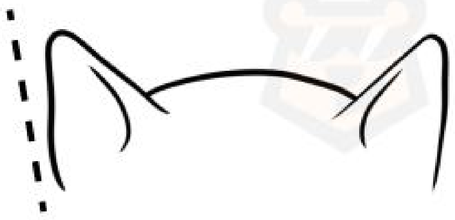

2. стоячие округлые

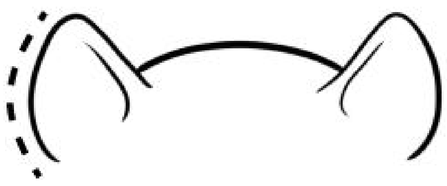

3. прилегающие/ загнутые вперёд

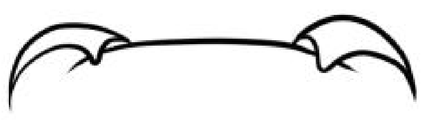

4. загнутые назад

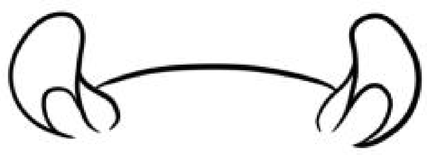

В. Форма головы (без ушей)

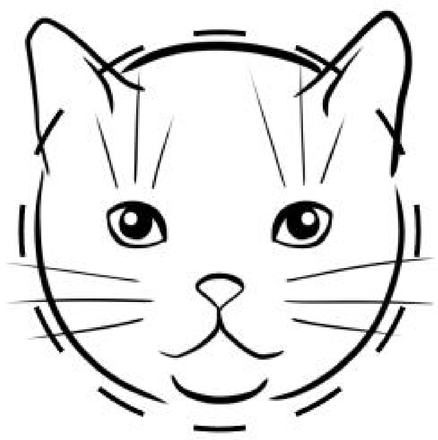
1. круглая

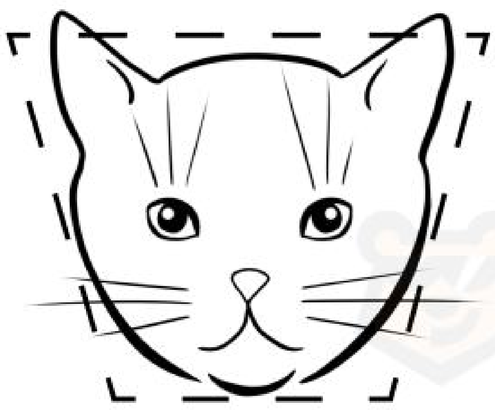
2.

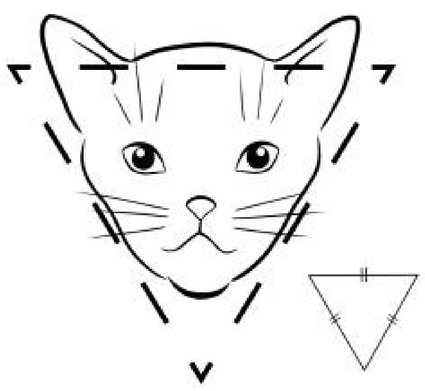

трапециевидная

3.

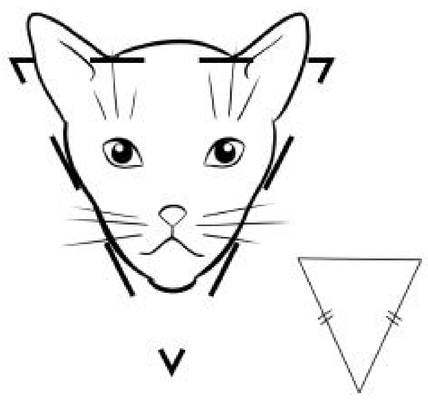

клиновидная

4. треугольная

Г. Форма глаз

1.

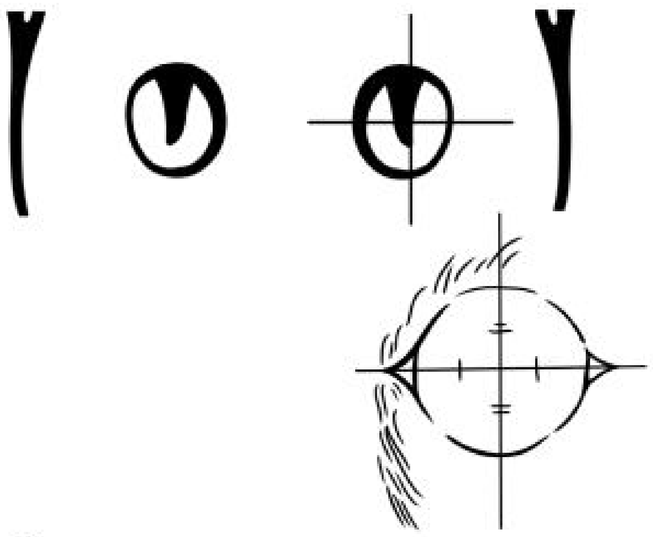

круглая

2.

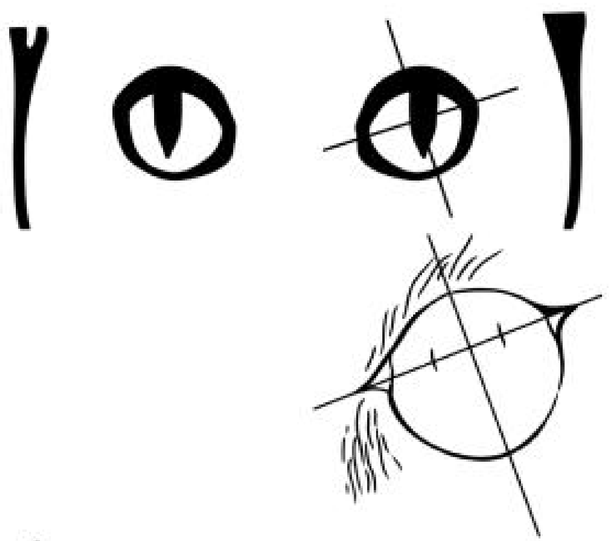

каплевидная (округлая)

3.

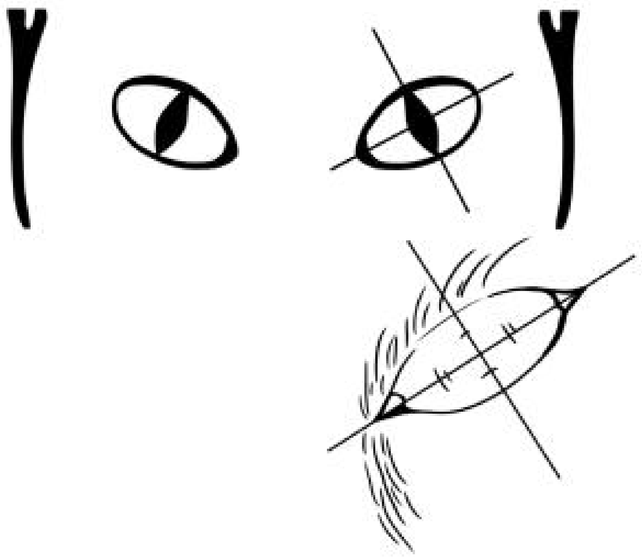

овальная

4.

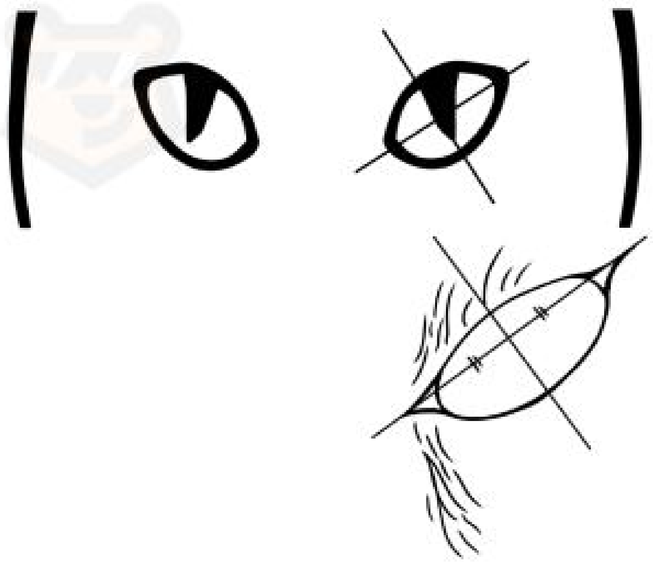

миндалевидная

Д. Исходя из фрагмента описания породы, определите, соответствует ли данная особь по признакам, определяемым по фотографии, стандартам породы шотландская прямоухая.

Согласно стандарту шотландские прямоухие должны иметь округлый череп. Глаза большие и круглые, расставлены широко. Взгляд распахнутый, пытливо-сосредоточенный. Цвет глаз зависит от окраса шерсти животного. Уши прямостоячие, небольшие, треугольные, с широким основанием. Кончики ушей закруглены и смотрят вперёд. Шерсть короткая или полудлинная, двойная, плюшевого типа, с хорошо развитым подшёрстком. Стандартом допускаются все типы окрасов. Наиболее типичные варианты окрасов шотландских прямоухих кошек – однотонный, биколор, пойнт, табби.

1) соответствует
2) не соответствует

Ответ:

Задание №5

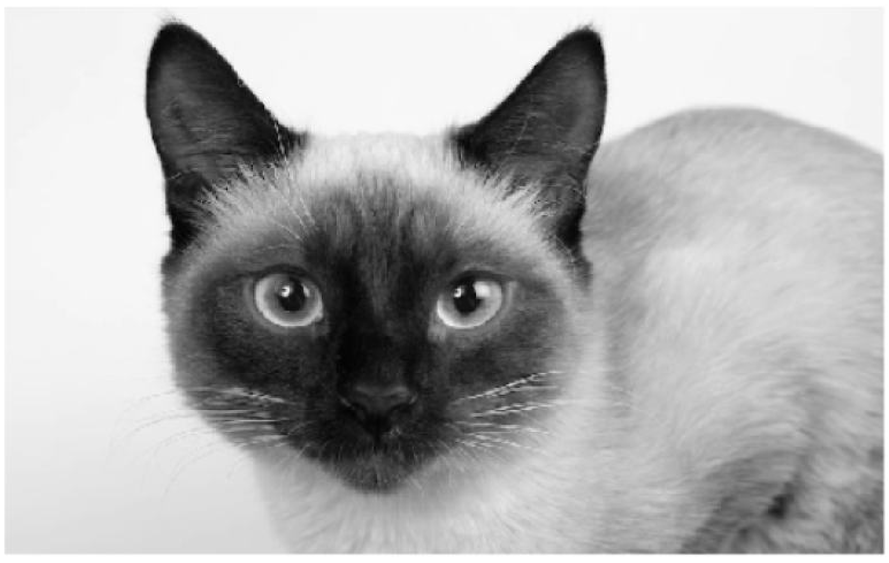

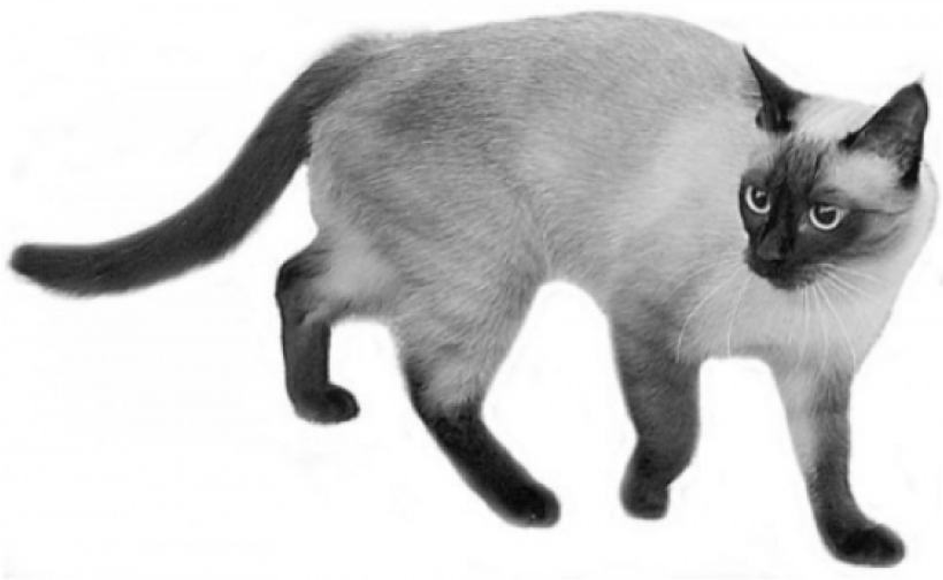

Рассмотрите фотографию короткошёрстной кошки белого цвета с тёмными лапами, мордой и хвостом. Выберите характеристики, соответствующие внешнему строению кошки, по следующему плану: окрас шерсти, форма ушей, форма головы, форма глаз.

А. Окрас шерсти

1. однотонный

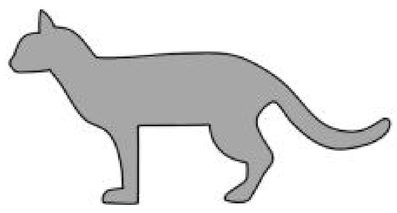

2. биколор (с белыми пятнами)

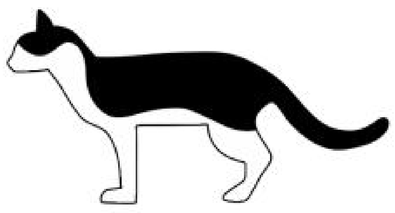

3. черепаховый (трёхцветный)

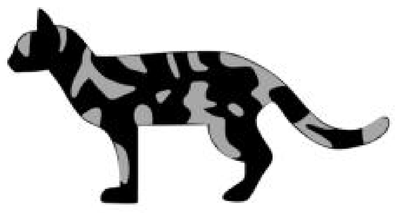

4. табби (черные полосы или пятна дикого типа)

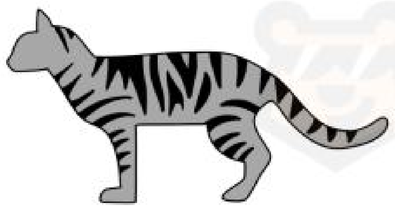

5. пойнт

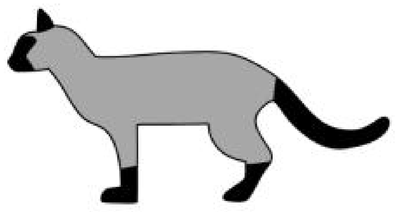

6. шерсть отсутствует

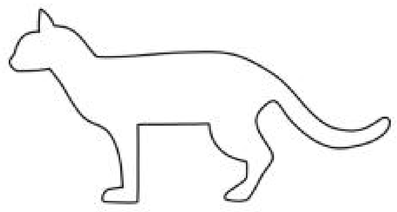

Б. Форма ушей

1. стоячие прямые (треугольные)

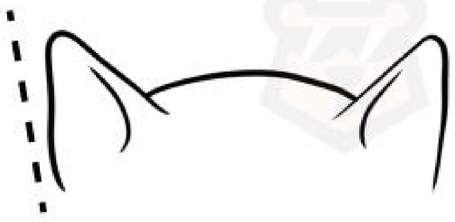

2. стоячие округлые

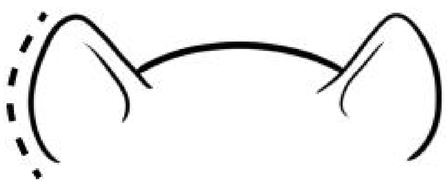

3. прилегающие/ загнутые вперёд

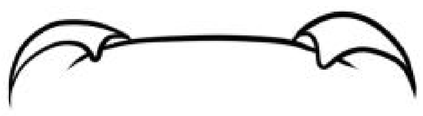

4. загнутые назад

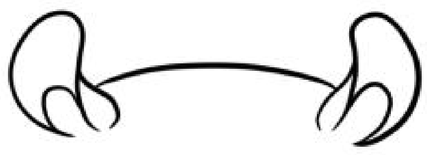

В. Форма головы

1. круглая

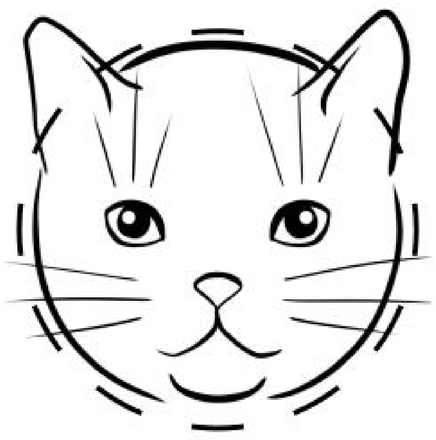

2. трапециевидная

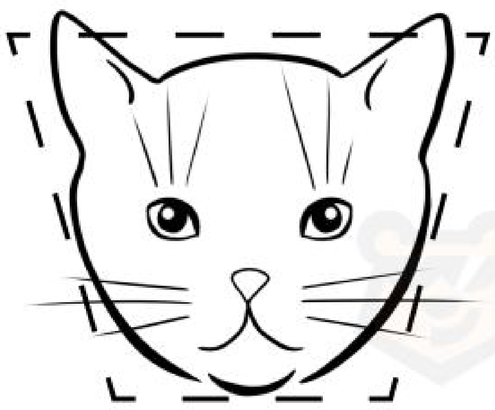

3.

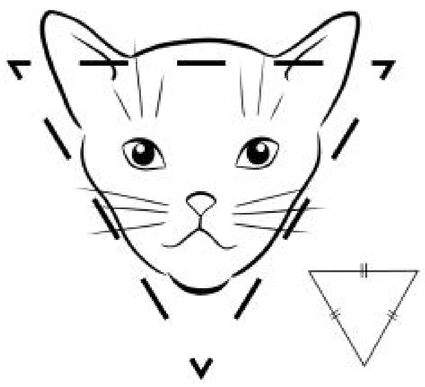

клиновидная

4. треугольная

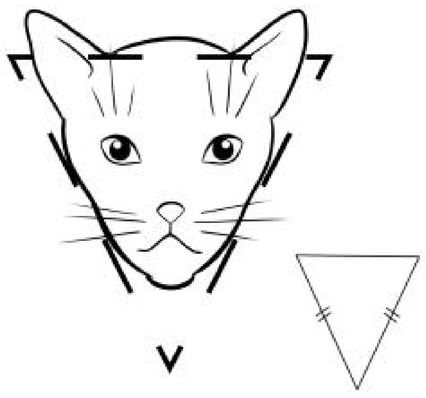

Г. Форма глаз

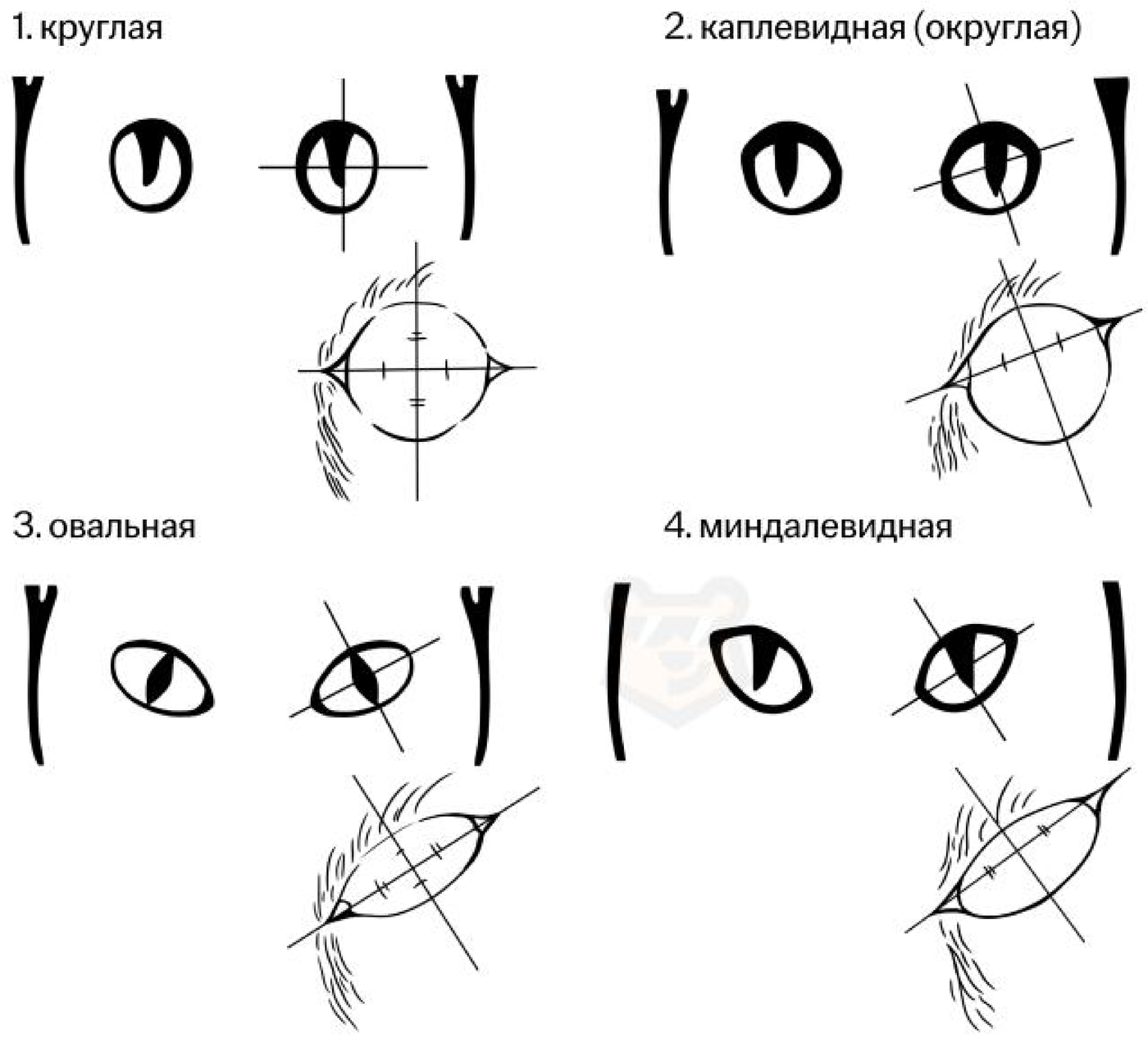

Д. Определите, соответствует ли данная особь стандартам породы сиамская.

Стройная, элегантная, средней величины кошка, гибкая и мускулистая. Сиамская кошка имеет голову средней величины. Уши как бы продолжают линии головы таким образом, что кончик носа и кончики ушей образуют вершины равностороннего треугольника. Глаза средней величины, темно-синего или ярко-голубого цвета. Уши большие, широкие в основании. Ноги длинные, пропорциональные. Лапки изящные маленькие овальной формы. Длинный тонкий хвост. Шерсть короткая, прилегающая, блестящая. Поинты на мордочке (маска), ушах, ногах и лапах, хвосте. Отметины должны быть однотонными и ровными по окрасу. Маска не должна заходить на верхнюю часть головы и не должна смыкаться с поинтами ушей.

1) соответствует
2) не соответствует

Ответ: