


Нахождение одинаковых предметов.	2	15.10 19.10
Разъединение множеств.	2	22.10 29.10

25 ★ Назови самое большое множество предметов на рисунке.



Множество круглых предметов

Множество желтых предметов


Множество съедобных предметов

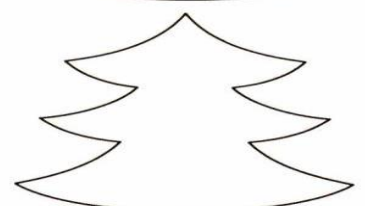
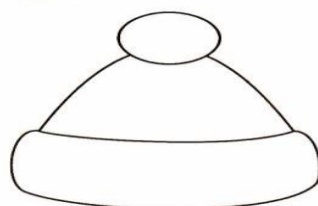
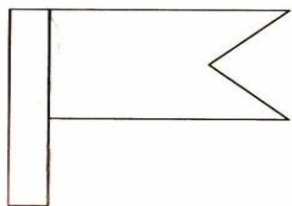
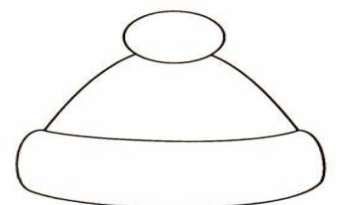
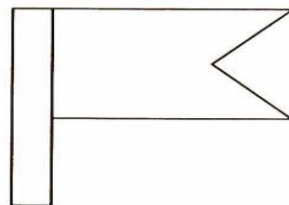
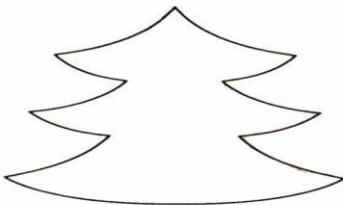
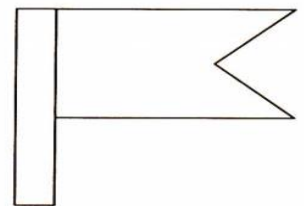
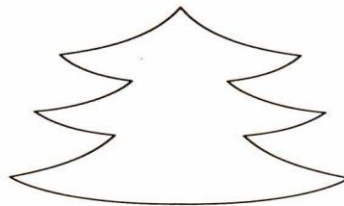
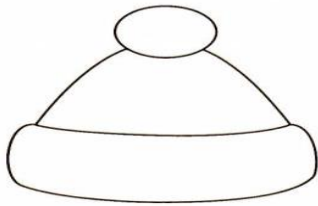
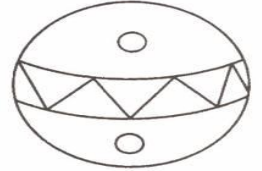
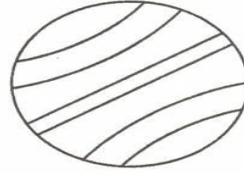

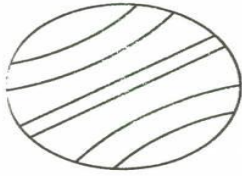

Множество круглых предметов

Найди одинаковые предметы.



СРАВНЕНИЕ





Найди одинаковые предметы.

